ACTIVIDADES DE AMPLIACIÓN	Curso: ..... Profesor/a: .....
8. Representar el entorno	Nombre: .....

1.

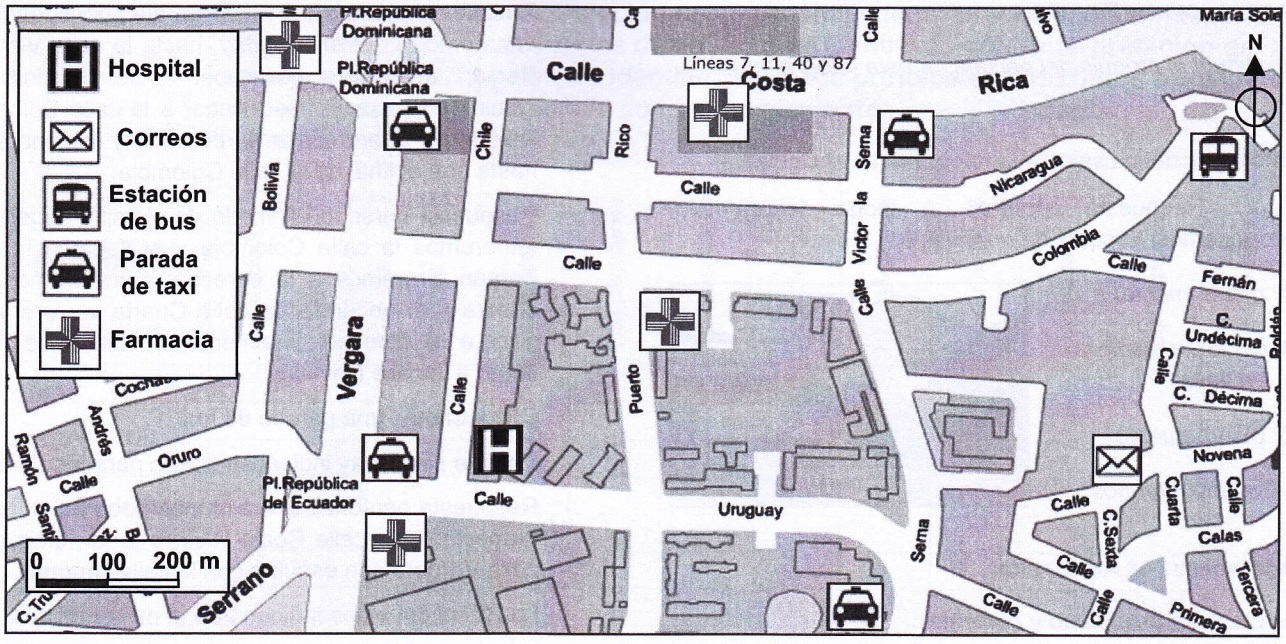

Observa este plano y contesta las siguientes preguntas:

– ¿Qué representan los siguientes símbolos convencionales?

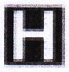 ..... 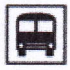 ..... 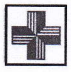 ..... 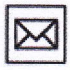 ..... 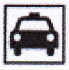 .....

– Localiza el Hospital. ¿Qué dirección tienes que seguir para ir desde el Hospital hasta la Estación de bus? .....

.....

– ¿Qué itinerario pudieras seguir para ir desde la Estación de bus hasta correos?

.....

– ¿Qué encontramos al sur de la Plaza República Dominicana?.....

– ¿Cuántas paradas de taxi hay indicadas en este plano? .....

– Localiza una farmacia e indica su dirección. .....

.....

– ¿A qué equivalen 2 cm del plano en la realidad? .....

– La calle Cuarta mide 4 cm en el plano. ¿Qué longitud tiene en realidad? .....

– La calle Uruguay mide 8 cm en el plano. ¿Qué longitud tiene en realidad? .....